Wo kommt der BeeBot an? - Aufgabe 3

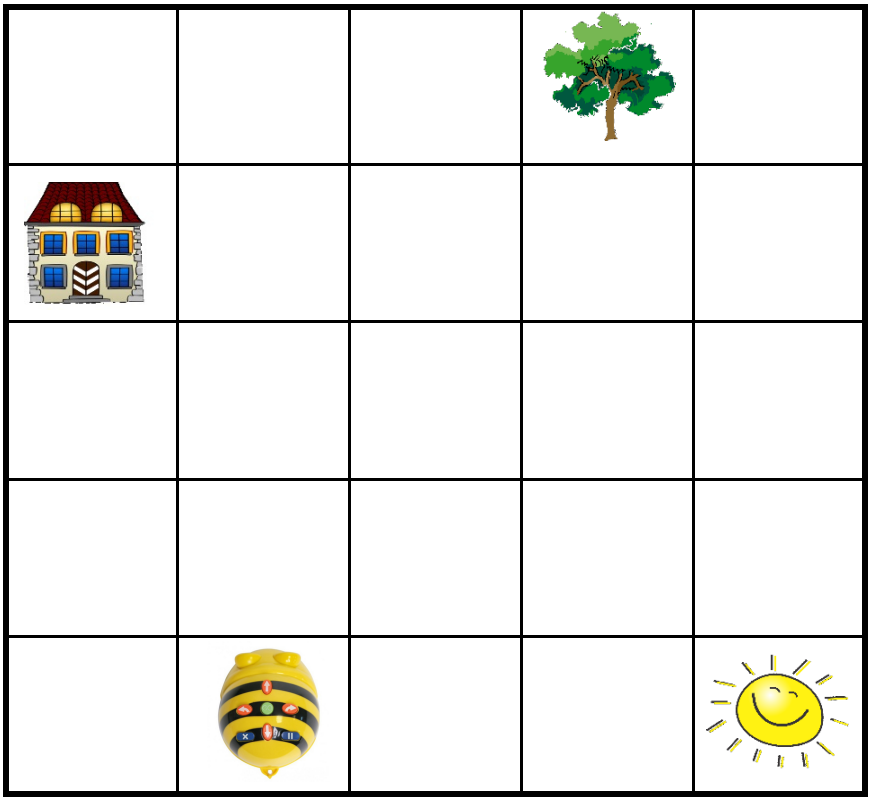

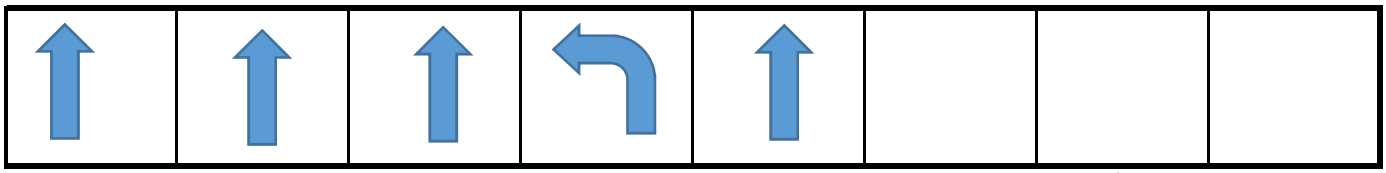

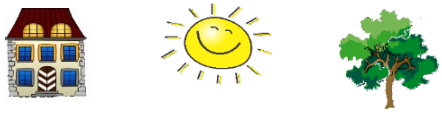

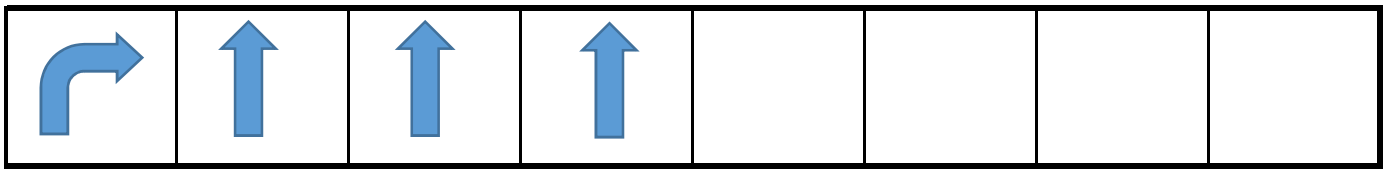

Wo kommt er an?

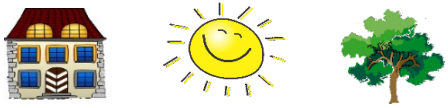

Wo kommt er an?

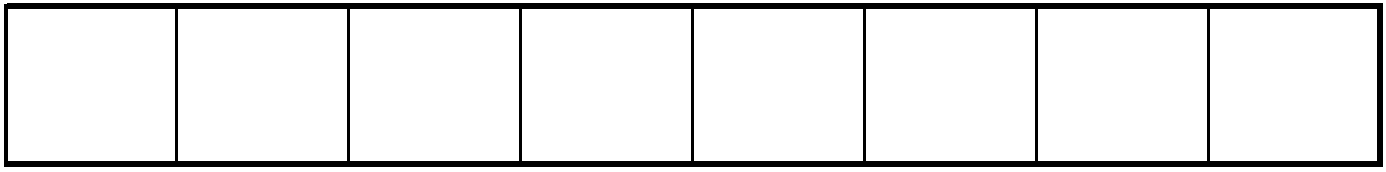

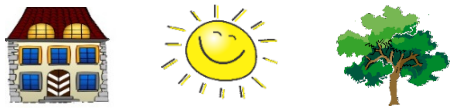

Schreibe den letzten Weg:

CC BY NC